Что изображают на карте?

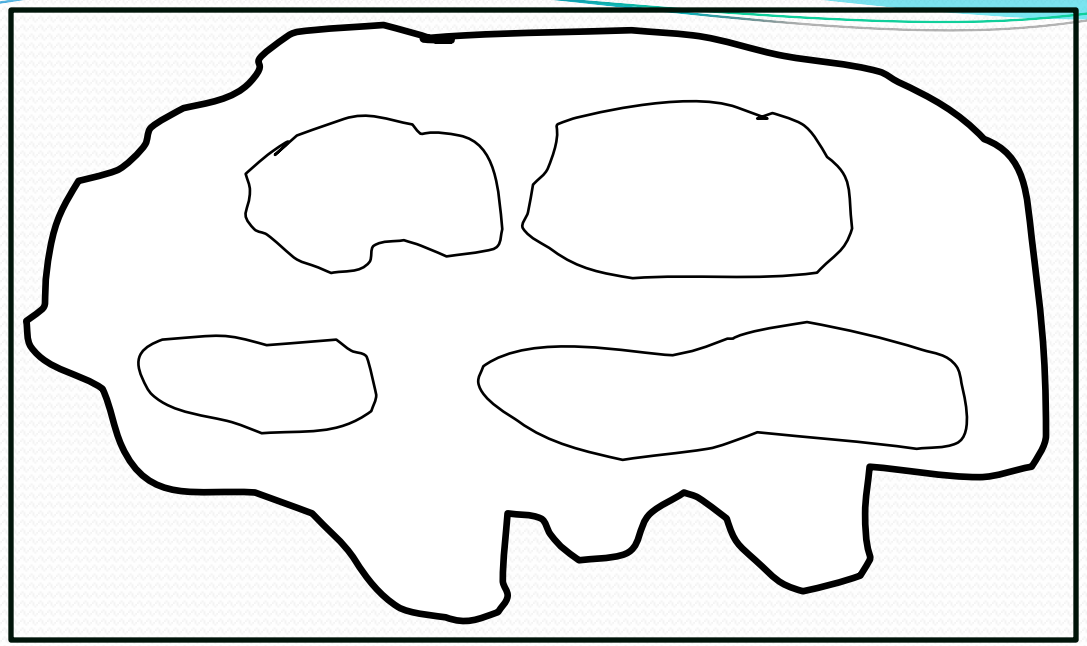

Вот как описал это место художник:
«Это небольшой живописный остров, покрытый лесом. Со всех сторон окружён он водами океана. В центре возвышаются две горы, одна немного выше другой. У их подножия расположились два озера. Вода в них очень прозрачная. Интересно, что меньшее из озёр намного глубже. Утром из-за гор появляется солнце…»

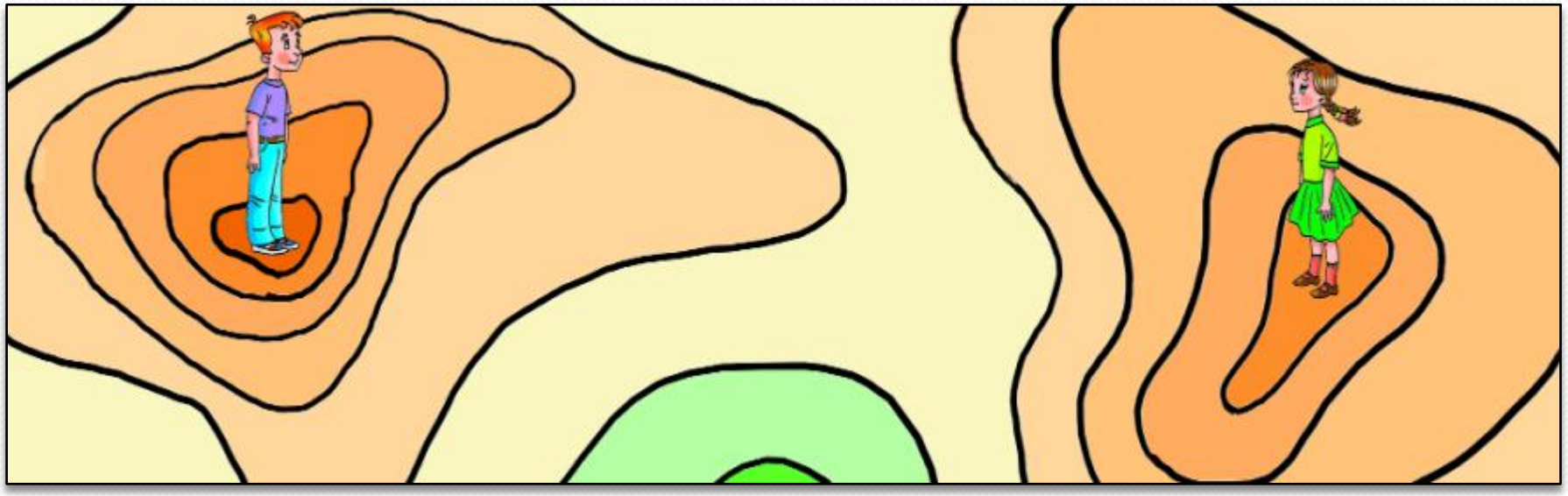

Кто взобрался на более высокую гору?

На более высокую гору взобрался Миша (более темный цвет).

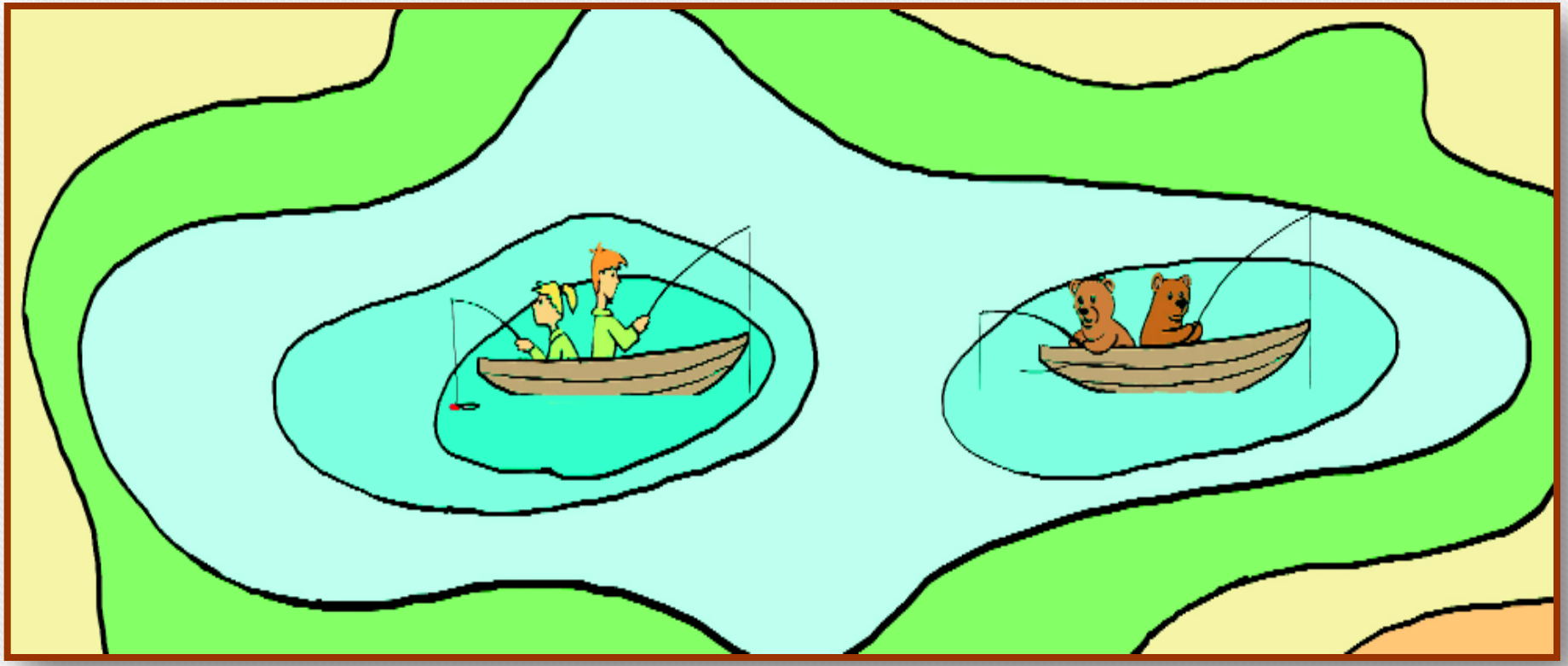

Кто ловит рыбу на более глубоком месте?

На более глубоком месте ловят Лена и Миша (более темный цвет).

Найдите каждому географическому объекту его изображение на карте.

1

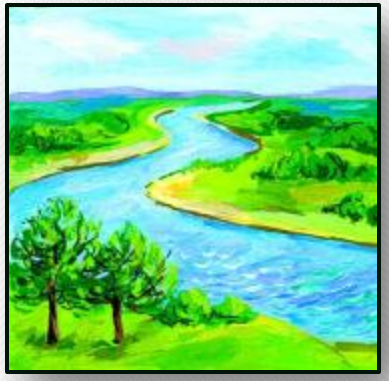

2

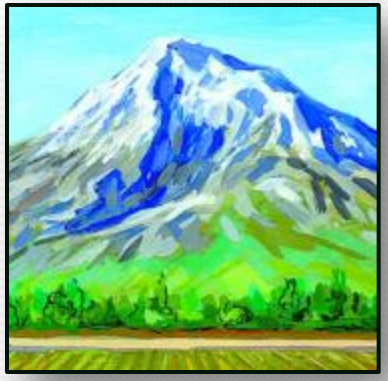

3

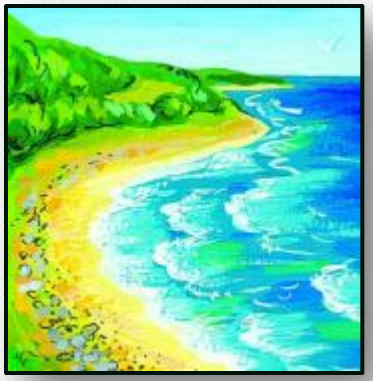

1

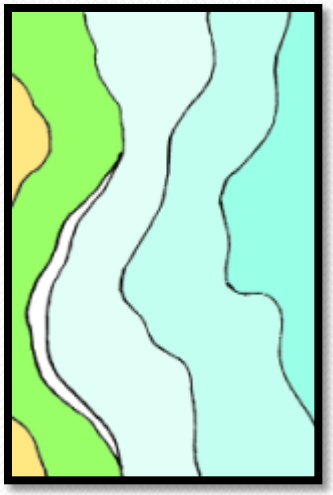

2

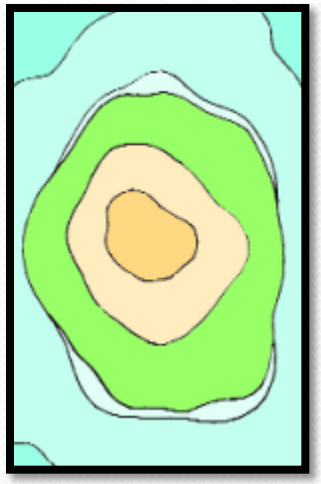

3

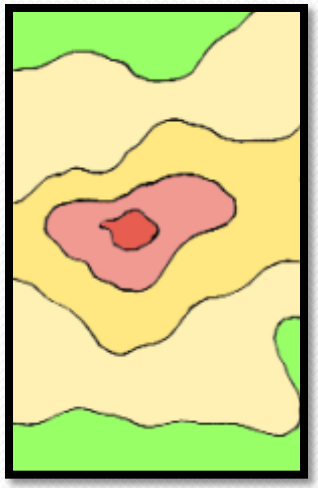

4

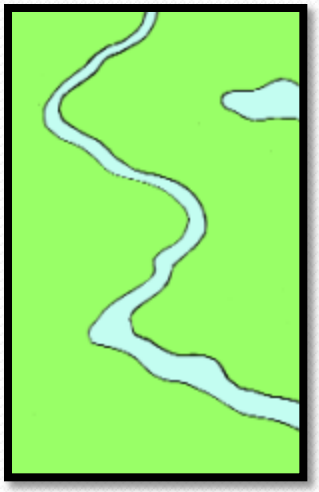

Найдите каждому географическому объекту его изображение на карте.

1

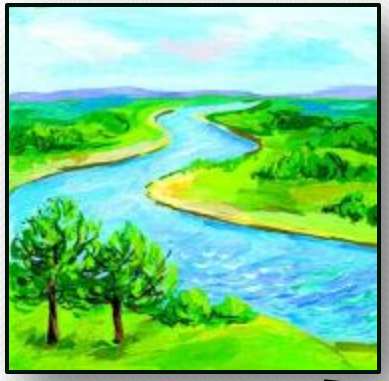

2

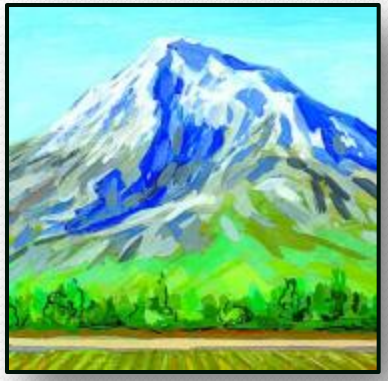

3

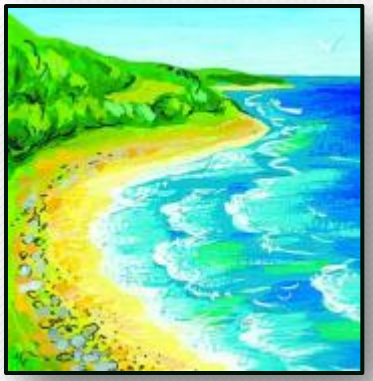

1

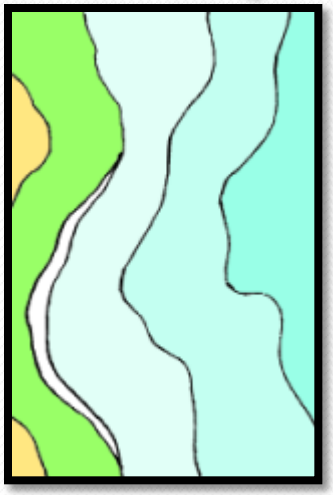

3

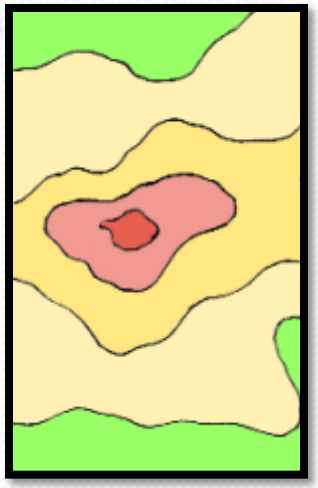

4

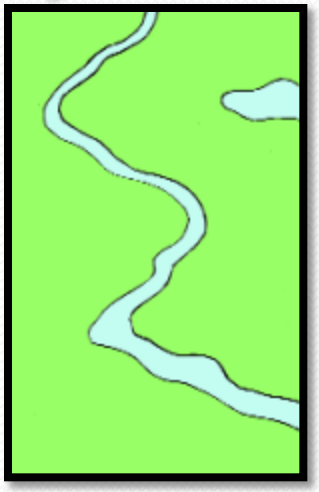

Что изображают на карте?